Uzamsal İlişkiler

Aşağıdaki masanın **üstüne** bir çiçek çiziniz. **Altına** ise bir top çiziniz.

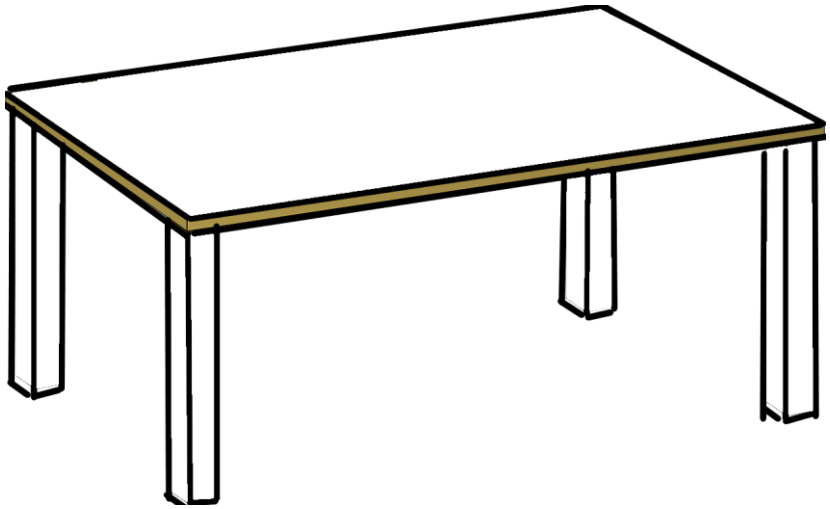

Aşağıdaki topun etrafına misketler çiziniz.

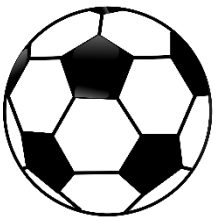

Evlerin **arasına** bir tane ağaç çizin ve ağacı boyayın.

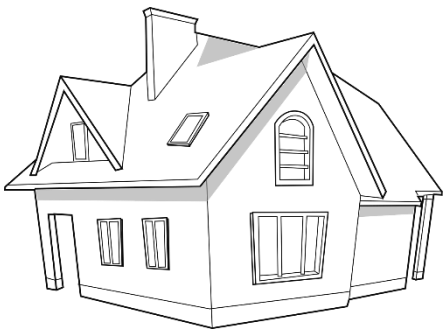

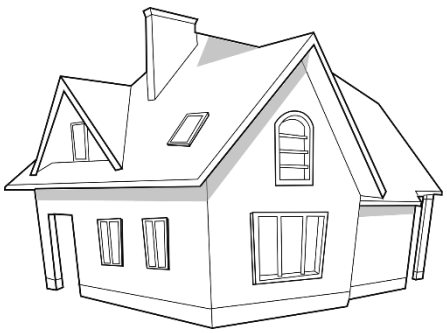

Nalân AY

Çadırın **önündeki** masayı maviye, **arkasındaki** masayı kırmızıya boyayınız.

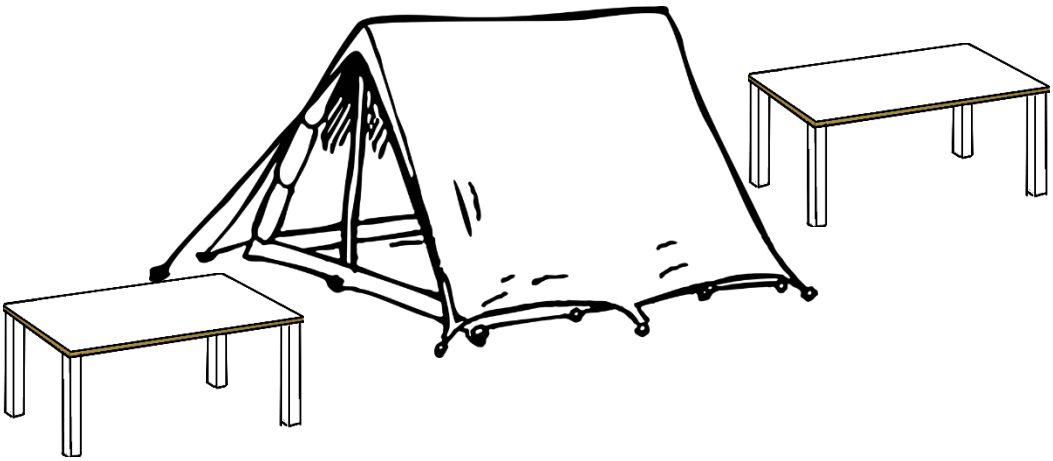

Yüksekte olan balonu yeşile, **alçakta** olan balonu pembeye boyayınız.

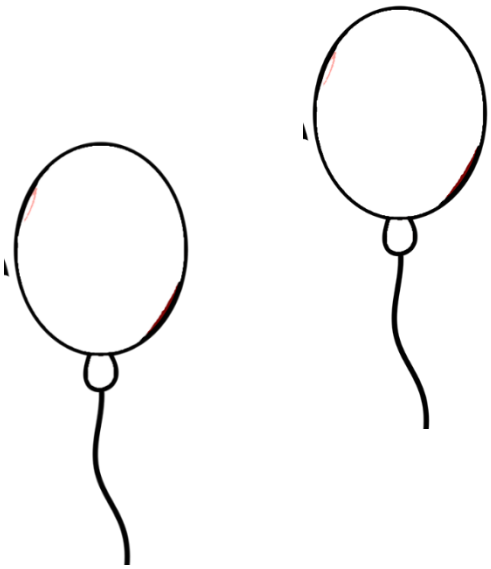

Aşağıdaki ağacın **yakınına** bir çiçek, **uzağına** ise bir ev çiziniz.

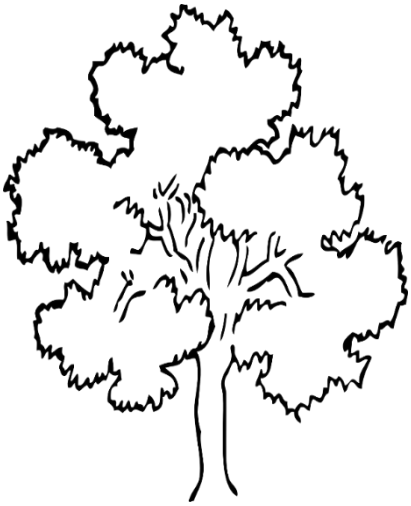

Nalân AY

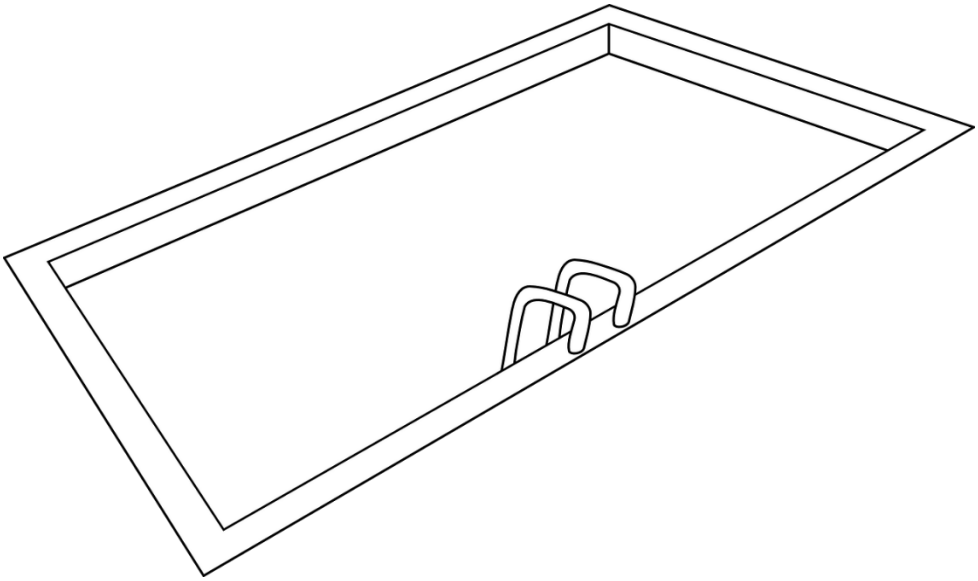

Aşağıdaki havuzun **içine** bir top **dışına** ise bir çiçek çiziniz.

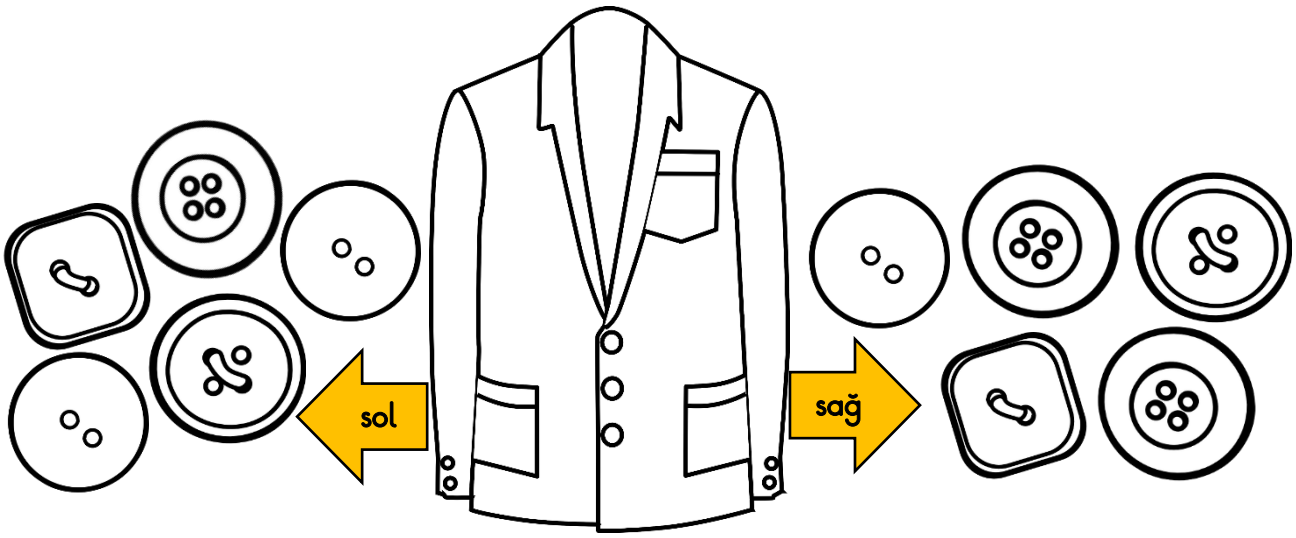

Aşağıdaki ceketin **sağında** yer alan düğmeleri sarıya, **solunda** yer alan düğmeleri ise maviye boyayınız.

Nalân AY

Sol baştaki silgiye eş olan silgiyi bulup altındaki kutucuğu işaretleyiniz.

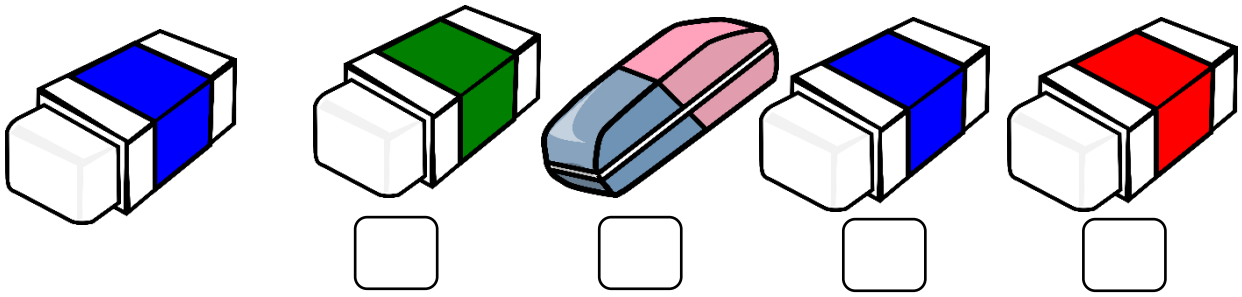

Sol başta verilen kalemin eşini bulup yuvarlak içine alınız.

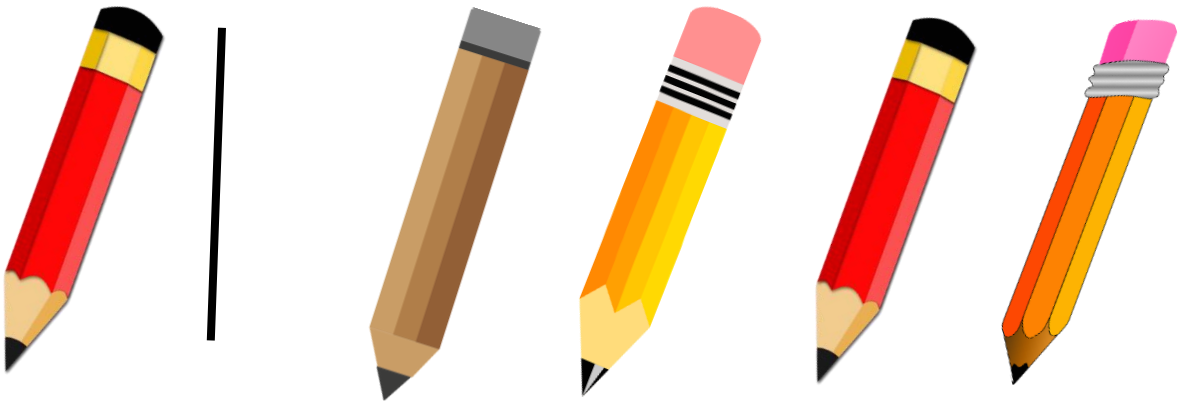

Eş olan düğmeleri aynı renge boyayınız.

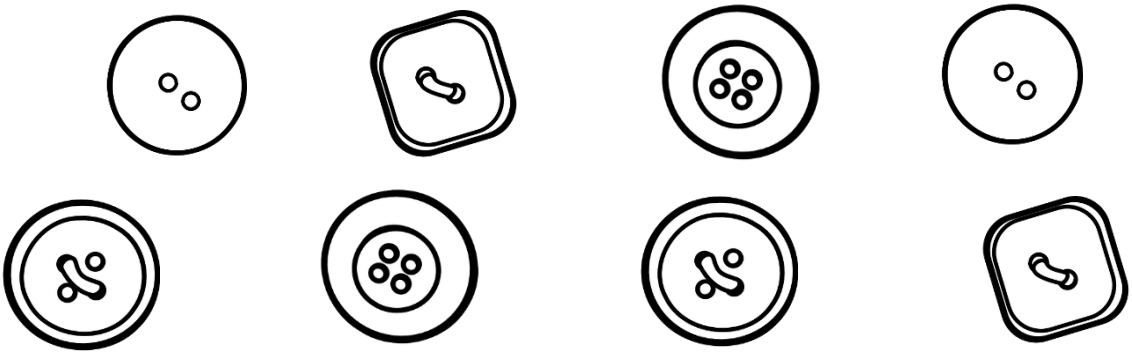

Aşağıdaki şekillerden eşi olmayanı maviye boyayınız.

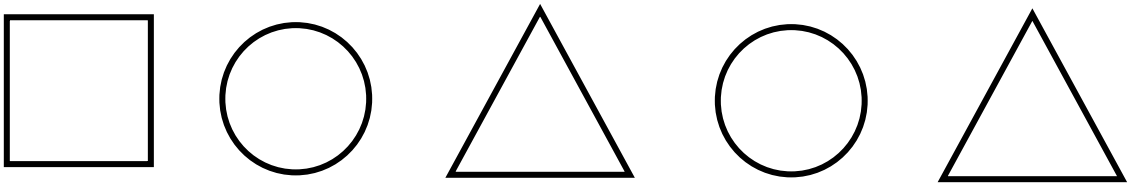

Nalân AY

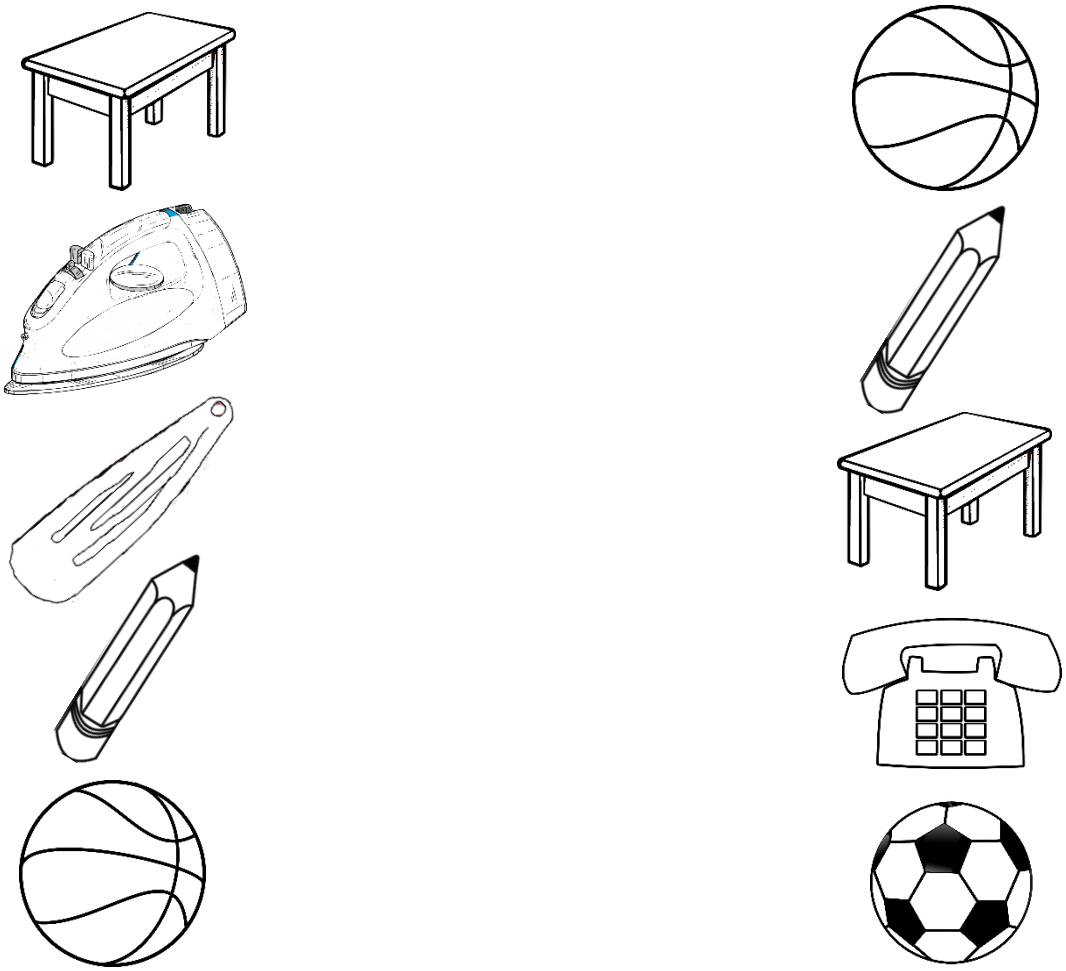

Eş olan nesneleri eşleştiriniz.

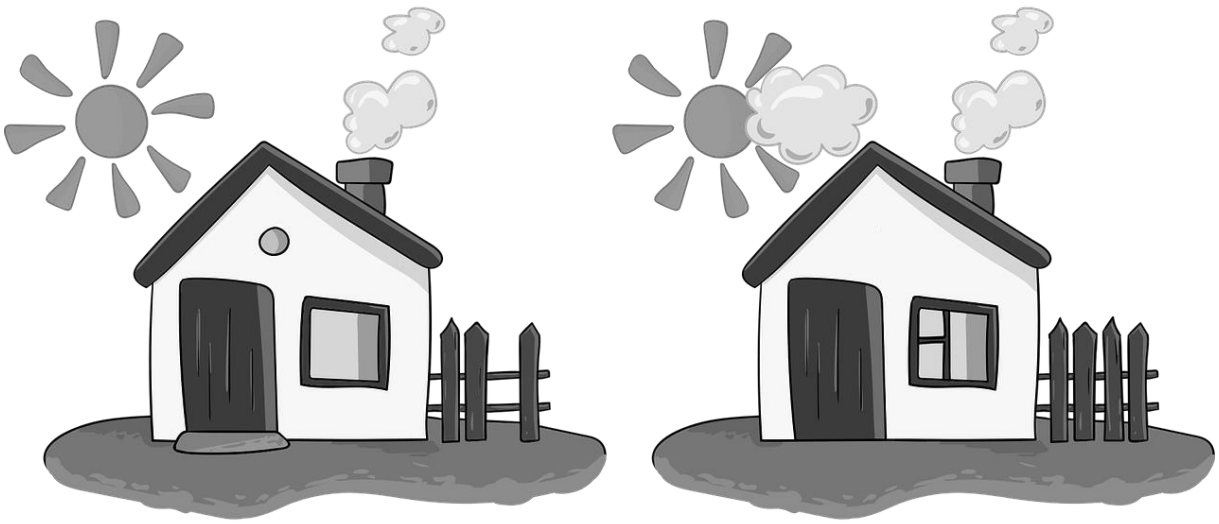

Aşağıdaki iki resim eş midir? Neden?

Eş olma durumunu bozan farklılıkları bulunuz.

Nalân AY